सामान्य हिन्दी

1. 'दोफरा का बटोई छैलु बैठि जा' किसकी गीत रचना है ?
   (A) प्रीतम भरतवाण की
   (B) नरेन्द्रसिंह नेगी की
   (C) किशन महिपाल की
   (D) मंगलेश डंगवाल की

2. आधुनिक कम्प्यूटर की पहली पीढ़ी का प्रथम कम्प्यूटर है
   (A) इडवल
   (B) इनिएक
   (C) यूनिवेक
   (D) डेटामेटिक

3. सूची – I को सूची – II से सुमेलित कीजिए ।

सूची – I	सूची – II
क. मनोरंजक ढंग से लिखा प्रासंगिक लेख	1. मुख-पत्र
ख. किसी संस्था की ओर से प्रकाशित होने वाली प्रमुख पत्रिका	2. फीचर
ग. किसी समारोह, उत्सव या खास मौके पर निकाला गया अंक	3. संस्करण
घ. समाचार पत्र या पत्रिका की एक बार छापी गई संपूर्ण प्रतियाँ	4. विशेषांक

निम्नलिखित विकल्पों में से सही उत्तर चुनिए ।

	क	ख	ग	घ
(A)	1	3	4	2
(B)	2	4	3	1
(C)	3	1	2	4
(D)	4	2	1	3

4. 'प्रागैतिहासिक' शब्द का अर्थ है
   (A) क्रमबद्ध इतिहास से पूर्वकाल का
   (B) क्रमबद्ध इतिहास के मध्यकाल का
   (C) क्रमबद्ध इतिहास में अर्वाचीन काल का
   (D) क्रमबद्ध इतिहास से संबंध रखने वाला

5. निम्नांकित में विदेशी उपसर्ग है
   (A) नि
   (B) बिन
   (C) ब
   (D) वि

6. निम्नांकित में तद्भव शब्द है
   (A) कर्म
   (B) गौ
   (C) विद्या
   (D) सोना

7. मूसो, मूस, मूसा के लिए हिन्दी शब्द क्या है ?
   (A) मच्छर
   (B) मछली
   (C) चूहा
   (D) खरगोश

8. निम्नांकित में अर्द्धविराम चिह्न है
   (A) ,
   (B) ;
   (C) :
   (D) =

Scanned with ACE Scanner

9. निम्नलिखित में कौन-सा कथन असत्य है ?

(A) उथैं का अर्थ है – उस तरफ

(B) यख का अर्थ है – यहाँ

(C) निस्स का अर्थ है – ऊपर

(D) जख का अर्थ है – जहाँ

10. ध्वनियों के परस्पर मेल से क्या बनते हैं ?

(A) प्रोक्ति

(B) वर्ण

(C) शब्द

(D) वाक्य

11. सूची – I एवं सूची – II को सुमेलित कीजिए ।

सूची – I	सूची – II
क. मराठी	1. रोमन
ख. उर्दू	2. गुरुमुखी
ग. फ्रेंच	3. फारसी
घ. पंजाबी	4. देवनागरी

निम्नलिखित विकल्पों में से सही विकल्प चुनिए ।

	क	ख	ग	घ
(A)	3	4	2	1
(B)	4	3	1	2
(C)	2	1	3	4
(D)	1	2	4	3

12. प्रारूपण शब्द का पर्याय है

(A) आलेखन

(B) मसौदा तैयार करना

(C) ड्राफ्टिंग

(D) उपरोक्त सभी

13. 'निर्मला झाड़ू लगाती है ।' इस वाक्य के आधार पर निम्नलिखित में से सही उत्तर कौन-सा है ?

(A) इस वाक्य में एक उद्देश्य एक विधेय है

(B) इस वाक्य में दो उद्देश्य एक विधेय हैं

(C) इस वाक्य में उद्देश्य है परन्तु विधेय नहीं है

(D) उपर्युक्त सभी कथन गलत हैं

14. थरुवाट क्षेत्र कहलाता है

(A) काशीपुर – जसपुर

(B) हल्द्वानी – लालकुँआ

(C) किच्छा – पंतनगर

(D) खटीमा – सितारगंज

Scanned with ACE Scanner

15. "मुसे गाव-गाव; बिराउ हनि हँसि-खेइ" लोकोक्ति का अर्थ है

(A) चूहे-बिल्ली का खेल खेलना

(B) मुसीबत में भी खुश रहकर संकट हँसते-हँसते झेलना

(C) मुसीबत में पड़े व्यक्ति का संकट में होना परंतु अन्य व्यक्तियों द्वारा उसकी मजाक बनाना

(D) जिन्दगी एक खेल है जिसे संकट एवं खुशी के वक्त समभाव से जीना चाहिए

16. हिंदी में कितने नासिक्य व्यंजन हैं ?

(A) दो

(B) तीन

(C) चार

(D) पाँच

17. "नौ क्वॉरी ब्या" लोकोक्ति का अर्थ है

(A) असमंजस की स्थिति होना

(B) कार्य में अत्यंत जटिलता होना

(C) गाँव में कुंवारी कन्या का विवाह होना

(D) टेढ़ा-मेढ़ा रास्ता होना

18. सूची – I को सूची – II से सुमेलित कीजिए ।

सूची – I	सूची – II
क. कनफूल	1. नाक
ख. बुलाक	2. कान
ग. धागुला	3. गला
घ. तिमण्या	4. कलाई

निम्नांकित में सही उत्तर बताइए :

	क	ख	ग	घ
(A)	4	1	2	3
(B)	2	1	4	3
(C)	3	2	1	4
(D)	3	4	1	2

19. निम्नलिखित में कौन-सी रचना जयशंकर प्रसाद की नहीं है ?

(A) अणिमा

(B) कामायनी

(C) लहर

(D) आँसू

20. सही उत्तर का चयन कीजिए ।

उदय : अस्त; ईहा : अनीहा; खंडन : ?

(A) विखंडन

(B) मंडन

(C) अनुखंडन

(D) प्रखंडन

Scanned with ACE Scanner

25. Which one of the following is not correct among the 04 main goal-groups of Uttarakhand 'Vision – 2030' ?
(A) Sustainable Livelihoods
(B) Innovations
(C) Social Development
(D) Environmental Sustainability

26. What are Thap, Naat and Jyunti ?
(A) Types of architecture
(B) Types of dance
(C) Types of paintings
(D) Types of folklore

27. Match the List – I with List – II and choose the correct answer using code given below.

List – I	List – II
a. Bhotias	1. Nainital, Dehradun
b. Buksha	2. Chamoli, Uttarkashi
c. Jaunsari	3. Udhamsingh Nagar, Nainital
d. Tharu	4. Tehri Garhwal

Code :

	a	b	c	d
(A)	2	1	4	3
(B)	3	2	1	4
(C)	2	3	1	4
(D)	4	2	3	1

28. Who honored the famous poet Lokratan Pant by naming him 'Gumaani Pant' ?
(A) Raja Gumaan Singh
(B) Raja Veer Singh
(C) Raja Gumnaam Dev
(D) Raja Lalitshoor Dev

25. उत्तराखण्ड 'विजन – 2030' के मुख्य 04 लक्ष्य–समूहों में से, निम्न में से कौन एक सही नहीं है ?
(A) सतत् आजीविका
(B) नवप्रवर्तन
(C) सामाजिक विकास
(D) पर्यावरणीय स्थिरता

26. थाप, नाट एवं ज्यून्ती क्या हैं ?
(A) भवननिर्माण कला के प्रकार
(B) नृत्य के प्रकार
(C) चित्रकला के प्रकार
(D) लोकगीतों के प्रकार

27. सूची – I को सूची – II से सुमेलित कीजिये और सूचियों के नीचे दिये गये कूट का प्रयोग कर सही उत्तर चुनिये ।

सूची – I	सूची – II
a. भोटिया	1. नैनीताल, देहरादून
b. बुक्सा	2. चमोली, उत्तरकाशी
c. जौनसारी	3. उधमसिंह नगर, नैनीताल
d. थारु	4. टिहरी गढ़वाल

कूट :

	a	b	c	d
(A)	2	1	4	3
(B)	3	2	1	4
(C)	2	3	1	4
(D)	4	2	3	1

28. प्रसिद्ध कवि लोकरत्न पंत को किसने 'गुमानी पंत' का नाम देकर सम्मानित किया था ?
(A) राजा गुमान सिंह
(B) राजा वीर सिंह
(C) राजा गुमनाम देव
(D) राजा ललितशूर देव

Scanned with ACE Scanner

राज्य से संबंधित विविध जानकारी

21. Which of the following ornament is not worn in neck ?
(A) Tugyal (B) Tilhari
(C) Gulband (D) Laket

22. Match the following.

List – I	List – II
a. Tungnath	1. Uttarkashi
b. Hat Kalika	2. Almora
c. Golu Devta	3. Pithoragarh
d. Yamunotri	4. Rudraprayag

Code :

	a	b	c	d
(A)	1	3	2	4
(B)	4	3	2	1
(C)	3	4	1	2
(D)	2	1	3	4

23. Like Amarnath, a natural 'Ice Shivling' is formed at which place in Uttarakhand ?
(A) Ruchh Mahadev
(B) Timmersain Mahadev
(C) Binsar Mahadev
(D) Khatling Mahadev

24. Given below are two statements, one labelled as Assertion (A) and the other labelled as Reason (R). Answer by using the code given below.
Assertion (A) : Srinagar is a hill town situated on the bank of river Alaknanda.
Reason (R) : The only central university in the state is located at Srinagar.
(A) Both (A) and (R) are true and (R) is the correct explanation of (A)
(B) Both (A) and (R) are true, but (R) is not a correct explanation of (A)
(C) (A) is true, but (R) is false
(D) (A) is false, but (R) is true

21. निम्नांकित में से कौन–सा आभूषण गले में धारण नहीं किया जाता है ?
(A) तुग्यल (B) तिलहरी
(C) गुलबंद (D) लाकेट

22. निम्न को सुमेलित कीजिए ।

सूची – I	सूची – II
a. तुंगनाथ	1. उत्तरकाशी
b. हाट कालिका	2. अल्मोड़ा
c. गोलू देवता	3. पिथौरागढ़
d. यमुनोत्री	4. रुद्रप्रयाग

कूट :

	a	b	c	d
(A)	1	3	2	4
(B)	4	3	2	1
(C)	3	4	1	2
(D)	2	1	3	4

23. अमरनाथ के सदृश प्राकृतिक 'बर्फ का शिवलिंग' उत्तराखण्ड के किस स्थान पर बनता है ?
(A) रुच्छ महादेव
(B) टिम्मरसैंण महादेव
(C) बिन्सर महादेव
(D) खतलिंग महादेव

24. नीचे दो वक्तव्य दिये गये हैं, एक को कथन (A) तथा दूसरे को कारण (R) कहा गया है, कूट की सहायता से उत्तर दीजिये ।
कथन (A) : श्रीनगर एक पर्वतीय कस्बा है जो अलकनंदा नदी के किनारे अवस्थित है ।
कारण (R) : राज्य का एकमात्र केन्द्रीय विश्वविद्यालय श्रीनगर में स्थित है ।
(A) (A) और (R) दोनों सही है और (R), (A) का सही स्पष्टीकरण है
(B) (A) और (R) दोनों सही है, परन्तु (R), (A) का सही स्पष्टीकरण नहीं है
(C) (A) सही है, परन्तु (R) गलत है
(D) (A) गलत है, परन्तु (R) सही है

Scanned with ACE Scanner

29. Which one of the following place is not situated in the valley ?

(A) Purola (B) Pithoragarh

(C) Lohaghat (D) Baijnath

30. Choose the correctly matched pairs out of the following :

1. Centre of Excellence for Aromatic Crop – Selaqui, Dehradun
2. Aroma Park – Kashipur, Udhamsingh Nagar
3. Soil Testing Laboratory – Bhawali, Nainital

(A) Only 1 and 2

(B) Only 2 and 3

(C) Only 1 and 3

(D) All 1, 2 and 3 are correct

31. Given below are two statements, one labelled as Assertion (A) and the other labelled as Reason (R). Answer by using the code given below.

Assertion (A) : Dobra-Chanti Bridge is the longest suspension bridge of Uttarakhand.

Reason (R) : It is built on Tehri Lake.

(A) Both (A) and (R) are true and (R) is the correct explanation of (A)

(B) Both (A) and (R) are true, but (R) is not a correct explanation of (A)

(C) (A) is true, but (R) is false

(D) (A) is false, but (R) is true

32. He is son of Shiva and is also called Shadanan. A town was established after his name. But there is no temple of his in Kumaun. Who is the God ?

(A) Aditya (B) Ganesha

(C) Kartikeya (D) Dattatreya

29. निम्नलिखित में से कौन-सा स्थान घाटी में स्थित नहीं है ?

(A) पुरोला (B) पिथौरागढ़

(C) लोहाघाट (D) बैजनाथ

30. निम्नलिखित में से सही सुमेलित युग्म का चयन कीजिए :

1. सुगन्ध पौधा उत्कृष्टता केन्द्र – सेलाकूई, देहरादून
2. ऐरोमा पार्क – काशीपुर, उधमसिंह नगर
3. मृदा परीक्षण प्रयोगशाला – भवाली, नैनीताल

(A) केवल 1 और 2

(B) केवल 2 और 3

(C) केवल 1 और 3

(D) सभी 1, 2 और 3 सही हैं

31. नीचे दो वक्तव्य दिए गए है । एक को कथन (A) तथा दूसरे को कारण (R) कहा गया है । कूट की सहायता से उत्तर दीजिए ।

कथन (A) : डोबरा-चांठी पुल उत्तराखण्ड का सबसे लम्बा झूला पुल है ।

कारण (R) : यह टिहरी झील के ऊपर बना है ।

(A) (A) और (R) दोनों सही है और (R), (A) का सही स्पष्टीकरण है

(B) (A) और (R) दोनों सही है, परन्तु (R), (A) का सही स्पष्टीकरण नहीं है

(C) (A) सही है, परन्तु (R) गलत है

(D) (A) गलत है, परन्तु (R) सही है

32. वह शिव का पुत्र है और षड़ानन भी कहलाता है । उसके नाम पर एक शहर भी स्थापित है । किन्तु उसका कुमाऊँ में कोई मन्दिर नहीं है । यह कौन-सा ईश्वर है ?

(A) आदित्य (B) गणेश

(C) कार्तिकेय (D) दत्तात्रेय

Scanned with ACE Scanner

33. What is the rank of Uttarakhand in the Sustainable Development Index (S.D.I.) 2021, released by NITI Aayog ?

(A) 4 (B) 5

(C) 7 (D) 13

34. Who among the following reconstructed Vishwanath temple situated in Uttarakashi ?

(A) Rani Khaneti (B) Rani Nepalia

(C) Rani Karnavati (D) None of these

35. Match the following lists and select the correct answers from the code given below.

List – I	List – II
a. Nanda Devi Biosphere	1. Rudra Prayag
b. Govind National Park	2. Almora
c. Binsar Wild Life Sanctuary	3. Uttar Kashi
d. Kedarnath Musk Deer Wild Life Sanctuary	4. Chamoli

Code :

	a	b	c	d
(A)	4	3	2	1
(B)	3	2	1	4
(C)	1	4	3	2
(D)	2	1	4	3

36. Father Reverand Bedan started missionary activities from

(A) Nainital (B) Almora

(C) Pithoragarh (D) Pauri

33. नीति आयोग द्वारा जारी सतत विकास सूचकांक (एस.डी.आई.) 2021 में उत्तराखण्ड की क्या रैंक है ?

(A) 4 (B) 5

(C) 7 (D) 13

34. उत्तरकाशी अवस्थित विश्वनाथ के मन्दिर का जीर्णोद्धार निम्नांकित में से किसने कराया था ?

(A) रानी खनेटी (B) रानी नेपालिया

(C) रानी कर्णावती (D) इनमें से कोई नहीं

35. निम्नलिखित सूचियों को सुमेलित कर नीचे दिए गये कूट के अनुसार सही उत्तर दीजिए ।

सूची – I	सूची – II
a. नन्दा देवी बायोस्पियर	1. रुद्रप्रयाग
b. गोविन्द राष्ट्रीय उद्यान	2. अल्मोड़ा
c. बिन्सर वन्यजीव अभ्यारण्य	3. उत्तरकाशी
d. केदारनाथ कस्तूरी मृग वन्यजीव अभ्यारण्य	4. चमोली

कूट :

	a	b	c	d
(A)	4	3	2	1
(B)	3	2	1	4
(C)	1	4	3	2
(D)	2	1	4	3

36. पादरी रेवरेण्ड बडन ने मिशनरी गतिविधियों प्रारंभ की

(A) नैनीताल से (B) अल्मोड़ा से

(C) पिथौरागढ़ से (D) पौड़ी से

Scanned with ACE Scanner

37. Read the following statements :

1. Khuded songs, are primarily sung in Spring season.
2. Khuded is known as Narai in Kumaun language.
3. Chaita is known as 'Month of Dance' (Naach Ka Mahina) in Garhwal.
4. Vasanti songs, express the tradition of Phooldei.

Choose the correct option :

(A) Only statements 1, 2 and 3 are correct

(B) Only statements 1, 3 and 4 are correct

(C) Only statements 2, 3 and 4 are correct

(D) Statements 1, 2, 3 and 4 are correct

38. What is the Brand name given to Uttarakhand Handloom and Handicrafts products ?

(A) MONAL (B) GANGA

(C) HIMADRI (D) HIMCRAFT

39. Read the following statements :

Statement 1 : Ramman is basically a festival celebrated in Salud-Dungra of Chamoli district.

Statement 2 : In this, collective worship, devyatra, folk drama, dance, singing etc. are organized.

Which of the above statements is correct ?

(A) Only 1

(B) Only 2

(C) Both 1 and 2

(D) Both 1 and 2 are wrong

37. निम्नलिखित कथनों को पढ़े :

1. खुदेड गीत को वसन्त ऋतु में मुख्य रूप से गाया जाता है ।
2. कुमाऊँनी भाषा में खुदेड को नराई कहते हैं ।
3. गढ़वाल में चैत को 'नाच का महीना' भी कहा जाता है ।
4. वसन्ती गीत फूलदेई की परंपरा को व्यक्त करते हैं ।

सही विकल्प का चयन करें :

(A) केवल कथन 1, 2 एवं 3 सही हैं

(B) केवल कथन 1, 3 एवं 4 सही हैं

(C) केवल कथन 2, 3 एवं 4 सही हैं

(D) कथन 1, 2, 3 एवं 4 सही हैं

38. उत्तराखंड के हथकरघा और हस्तशिल्प उत्पादों को क्या ब्रांड नाम दिया गया है ?

(A) मोनल (B) गंगा

(C) हिमाद्री (D) हिमक्राफ्ट

39. निम्नलिखित कथनों को पढ़े :

कथन 1 : रम्माण मूल रूप से चमोली जनपद के सलूड़-डूंग्रा में मनाया जाने वाला कौथिग (उत्सव) है ।

कथन 2 : इसमें सामूहिक पूजा, देवयात्रा, लोकनाट्य, नृत्य, गायन आदि आयोजन होते हैं ।

उपरोक्त कथनों में से कौन-सा सही है ?

(A) केवल 1

(B) केवल 2

(C) 1 और 2 दोनों

(D) 1 और 2 दोनों गलत है

Scanned with ACE Scanner

40. Who among the following was the court poet as well as religious chief of Sudarshan Shah ?

(A) Kumudanand (B) Manorath

(C) Haridutt Sharma (D) Gumani Pant

41. Match List – I with List – II and select the correct answer by using code given below the lists :

List – I	List – II
a. Rakshabandhan	1. Saptkund
b. Devangan	2. Rajzat
c. Nandadevi	3. Chaukhamba
d. Shri Mukh Mountain	4. Rishi Tarpani

Code :

	a	b	c	d
(A)	3	2	1	4
(B)	4	1	2	3
(C)	1	3	4	2
(D)	2	4	3	1

42. Adwait Ashram, Mayawati is related to which of the following place ?

(A) Almora (B) Lohaghat

(C) Rishikesh (D) Nainital

43. Which of the following is the largest grown crop in Uttarakhand ?

(A) Maize (B) Rice

(C) Wheat (D) Fruits and vegetables

44. Which of the following temple is not a part of Panch Kedars in Uttarakhand ?

(A) Tungnath (B) Kedarnath

(C) Budha Kedar (D) Rudranath

40. निम्नलिखित में से कौन सुदर्शनशाह का राजकवि एवं धर्माध्यक्ष था ?

(A) कुमुदानन्द (B) मनोरथ

(C) हरिदत्त शर्मा (D) गुमानी पन्त

41. सूची – I को सूची – II से सुमेलित कीजिए और सूचियों के नीचे दिए गए कूट का प्रयोग कर सही उत्तर चुनिये :

सूची – I	सूची – II
a. रक्षाबंधन	1. सप्तकुण्ड
b. देवांगन	2. राजजात
c. नन्दादेवी	3. चौखम्बा
d. श्रीमुख पर्वत	4. ऋषि तर्पणी

कूट :

	a	b	c	d
(A)	3	2	1	4
(B)	4	1	2	3
(C)	1	3	4	2
(D)	2	4	3	1

42. अद्वैत आश्रम, मायावती का सम्बन्ध निम्न में से किस स्थान से है ?

(A) अल्मोड़ा (B) लोहाघाट

(C) ऋषिकेश (D) नैनीताल

43. निम्न में से कौन-सी फसल का उत्पादन उत्तराखण्ड में सबसे अधिक है ?

(A) मक्का (B) चावल

(C) गेहूँ (D) फल एवं सब्जियाँ

44. निम्न में से कौन-सा मंदिर उत्तराखण्ड के पंचकेदार का हिस्सा नहीं है ?

(A) तुंगनाथ (B) केदारनाथ

(C) बूढ़ा केदार (D) रुद्रनाथ

Scanned with ACE Scanner

45. Match List – I with List – II and select the correct answer by using code given below the lists.

List – I	List – II
a. Nar Narayan Aashram	1. Arjun
b. Oulupi	2. Samudra Manthan
c. Vasuki	3. Sem-Mukhem
d. Kaliya	4. Shri Badrinath

Code :

	a	b	c	d
(A)	4	1	2	3
(B)	3	2	1	4
(C)	1	3	4	2
(D)	2	4	3	1

46. Which of the following pair is not correctly matched ?

(A) Ganganath – the favourite God of shudras

(B) Kshetrapal – a minor God of fields

(C) Chaumu – protects and destroys the cattles

(D) Haru – God of hunting

47. In the 'Export Preparedness Index 2021 Report' released by the government of India in March 2022, what is the rank of Uttarakhand in the 'Category of Himalayan states' ?

(A) First (B) Second

(C) Third (D) Fourth

48. Which of the following pairs is not correctly matched ?

(A) Kashipur – Govishan

(B) Devprayag – Devnagar

(C) Almora – Khagmarakot

(D) Gopeshwar – Gothala

45. सूची – I को सूची – II से सुमेलित कीजिए और सूचियों के नीचे दिये गये कूट का प्रयोग कर सही उत्तर चुनिये ।

सूची – I	सूची – II
a. नर नारायण आश्रम	1. अर्जुन
b. उलूपी	2. समुद्र मंथन
c. वासुकी	3. सेम मुखेम
d. कालिया	4. श्री बदरीनाथ

कूट :

	a	b	c	d
(A)	4	1	2	3
(B)	3	2	1	4
(C)	1	3	4	2
(D)	2	4	3	1

46. निम्नलिखित में से कौन–सा युग्म सुमेलित नहीं है ?

(A) गंगनाथ – शुद्रों का प्रसिद्ध देवता

(B) क्षेत्रपाल – खेतों का छोटा देवता

(C) चौमू – पशुओं की रक्षा व नाश करने वाला

(D) हारु – शिकार का देवता

47. भारत सरकार द्वारा मार्च, 2022 में जारी 'एक्सपोर्ट प्रीपेयर्डनेस इंडेक्स 2021 रिपोर्ट' में उत्तराखण्ड राज्य का 'हिमालयी राज्यों की श्रेणी' में कौन–सा स्थान है ?

(A) प्रथम (B) द्वितीय

(C) तीसरा (D) चतुर्थ

48. निम्नलिखित में से कौन–सा युग्म सही नहीं है ?

(A) काशीपुर – गोविषाण

(B) देवप्रयाग – देवनगर

(C) अल्मोड़ा – खगमराकोट

(D) गोपेश्वर – गोथला

Scanned with ACE Scanner

52. There was continuous tension between English and Gorkhas. Finally English sent four battalions to attack Nepal. Which one of the following was not leading any of those battalion ?

(A) Major General Morley

(B) Major General Gilesbi

(C) Major General Ochterloney

(D) Major General Hudson

53. Who among the following ruler of Tehri State was adorned with the title of Companion of India and Night Commander by the British Government ?

(A) Narendra Shah (B) Kirtishah

(C) Manvendra Shah (D) Bhawani Singh

54. Read the following statements :

Statement 1 : The objective of Mega Industrial and Investment Policy, 2021 is to promote industrialization, economic growth and employment in the state.

Statement 2 : This policy will remain effective till 31 March 2025.

Which of the above statement(s) is/are correct ?

(A) Only 1

(B) Only 2

(C) Both 1 and 2

(D) Both 1 and 2 are wrong

52. अंग्रेजों और गोरखों के मध्य लगातार तनाव बना था । अन्ततः अंग्रेजों ने अपनी चार बटालियन नेपाल पर आक्रमण को भेजी । निम्नलिखित में कौन एक उनमें से किसी एक बटालियन का नेतृत्व नहीं कर रहा था ?

(A) मेजर-जनरल मॉर्ले

(B) मेजर-जनरल जिलेस्बी

(C) मेजर-जनरल ऑक्टरलोनी

(D) मेजर-जनरल हडसन

53. निम्नलिखित में से टिहरी रियासत के किस शासक को ब्रिटिश सरकार द्वारा कम्पेनियन ऑफ इण्डिया एवं नाइट कमाण्डर की उपाधियों से विभूषित किया गया ?

(A) नरेन्द्रशाह (B) कीर्तिशाह

(C) मानवेन्द्रशाह (D) भवानी सिंह

54. निम्नलिखित कथनों को पढ़े :

कथन 1 : मेगा इण्डस्ट्रियल एवं इन्वेस्टमेंट नीति, 2021 का उद्देश्य राज्य में औद्योगिकीकरण, आर्थिक विकास तथा रोजगार को बढ़ावा देना है ।

कथन 2: यह नीति 31 मार्च, 2025 तक प्रभावी रहेगी ।

उपरोक्त कथनों में से कौन-सा सही है/हैं ?

(A) केवल 1

(B) केवल 2

(C) 1 और 2 दोनों

(D) 1 और 2 दोनों गलत हैं

Scanned with ACE Scanner

55. Match List – I with List – II and choose correct answer from the code given below.

List – I (Construction)	List – II (Situated)
a. Kot Ki Mai	1. Tehri
b. Syalde Pokhar	2. Almora
c. Fort Moira	3. Baijnath
d. Purana Darbar	4. Dwarahat

Code :

(A) a – 3, b – 4, c – 2, d – 1

(B) a – 3, b – 2, c – 4, d – 1

(C) a – 4, b – 1, c – 2, d – 3

(D) a – 4, b – 3, c – 2, d – 1

55. सूची – I को सूची – II से सुमेलित कीजिए और नीचे दिए कूट में से सही उत्तर चुनिए ।

सूची – I (निर्माण)	सूची – II (अवस्थित)
a. कोट की माई	1. टिहरी
b. स्यालदे पोखर	2. अलमोड़ा
c. फोर्ट मोईरा	3. बैजनाथ
d. पुराणा दरबार	4. द्वाराहाट

कूट :

(A) a – 3, b – 4, c – 2, d – 1

(B) a – 3, b – 2, c – 4, d – 1

(C) a – 4, b – 1, c – 2, d – 3

(D) a – 4, b – 3, c – 2, d – 1

56. In the context of Uttarakhand 'One District -Two Products' (ODTP) scheme, which of the following two products have been selected for Uttarkashi district by the M.S.M.E. Department ?

(A) Bakery products and mushroom

(B) Handloom and handicraft products and aromatic herbal products

(C) Woolen handicrafts and apple based products

(D) Herbal products and wooden furniture

56.. उत्तराखण्ड 'एक जिला–दो उत्पाद' (ओ. डी. टी. पी.) योजना के अंतर्गत निम्न में से कौन दो उत्पाद, एम. एस. एम. ई. विभाग द्वारा उत्तरकाशी जनपद के लिये चयनित किये गये हैं ?

(A) बेकरी उत्पाद व मशरूम

(B) हथकरघा एवं हस्तशिल्प उत्पाद व सुगंधित हर्बल उत्पाद

(C) ऊनी हस्तशिल्प व सेब आधारित उत्पाद

(D) हर्बल उत्पाद व लकड़ी का फर्नीचर

57. The name of Sneh Rana is associated with which sport ?

(A) Badminton

(B) Cricket

(C) Kabaddi

(D) Boxing

57. स्नेह राणा का नाम किस खेल से सम्बंधित है ?

(A) बैडमिंटन

(B) क्रिकेट

(C) कबड्डी

(D) बॉक्सिंग

Scanned with ACE Scanner

58. Match List – I with List – II and select the correct answer using the code.

List – I (Types of Town)	List – II (Towns)
a. Religious centre	1. Auli, Masoori, Ranikhet
b. Tourist destination	2. Srinagar, Kirtinagar, Almora
c. Capital of early Kings	3. Gochar, Bageshwar, Joljeebi
d. Trade Fair Town	4. Badrinath, Rishikesh, Jageshwar

Code :

	a	b	c	d
(A)	1	2	3	4
(B)	4	1	2	3
(C)	3	4	1	2
(D)	2	3	4	1

59. Consider the following statements :

1. Industrial development plan was launched in Uttarakhand in April, 2017.
2. This plan will be completed in March, 2027.

Which of the above statement(s) is/are correct ?

(A) Only 1
(B) Only 2
(C) Both 1 and 2
(D) Both 1 and 2 are incorrect

60. Which of the following archaeological remains is not associated with Srinagar (Garhwal) ?

(A) Keshwraimath
(B) Shamshahi Bagan
(C) Vairagna temple group
(D) Kashmiri Hat

58. सूची – I को सूची – II से सुमेलित कीजिए और दिए गये कूटों से सही उत्तर का चयन कीजिए ।

सूची – I (शहरों के प्रकार)	सूची – II (शहर)
a. धार्मिक केन्द्र	1. औली, मसूरी, रानीखेत
b. पर्यटन गन्तव्य	2. श्रीनगर, कीर्तिनगर, अल्मोड़ा
c. पूर्व शासकों की राजधानी	3. गौचर, बागेश्वर, जौलजीबी
d. व्यापारिक मेला शहर	4. बद्रीनाथ, ऋषिकेश, जागेश्वर

कूट :

	a	b	c	d
(A)	1	2	3	4
(B)	4	1	2	3
(C)	3	4	1	2
(D)	2	3	4	1

59. निम्नलिखित कथनों पर विचार कीजिये :

1. औद्योगिक विकास योजना अप्रेल 2017 में उत्तराखण्ड में लागू हुई ।
2. यह योजना मार्च 2027 में समाप्त होगी ।

उपर्युक्त कथनों में से कौन-सा/से सही है/हैं ?

(A) केवल 1
(B) केवल 2
(C) 1 और 2 दोनों
(D) दोनों 1 और 2 गलत हैं

60. निम्नलिखित में से कौन-से पुरावशेष का सम्बंध श्रीनगर (गढ़वाल) से नहीं है ?

(A) केश्वरायमठ
(B) सामशाही बागन
(C) वैरागणा मन्दिर समूह
(D) कश्मीरी हाट

Scanned with ACE Scanner

सामान्य बुद्धि परीक्षण एवं मानसिक योग्यता

61. If only the first half of the English alphabet is reversed, then how many letters will be there between K and R ?

(A) 10

(B) 14

(C) 16

(D) None of these

62. P, Q, R, S, T went on a picnic. P is the son of Q but Q is not the father of P. R is the son of S, who is brother of P. T is the wife of S. How many males are present in this group ?

(A) 1 (B) 2

(C) 3 (D) 4

63.

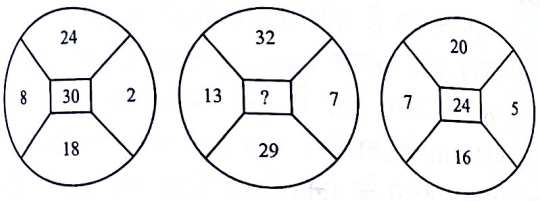

If the same functions are applied to reach the results in each of the three sets of numbers given below, then which of the following number will replace the question mark (?) in the second set of numbers ?

(A) 60 (B) 30

(C) 20 (D) 10

64. If 79 * 21 = 100, 77 ⊕ 52 = 25, 100 ⊗ 25 = 4 and 16 # 4 = 64 then
1036 * 48 ⊕ 16 ⊗ 4 # 21 = ?

(A) 100 (B) 1000

(C) 1100 (D) 1084

65. In a code language 'CLARITY' is written as '176'. How will 'FROZEN' be written in that language ?

(A) 186 (B) 160

(C) 216 (D) 168

61. यदि अंग्रेजी वर्णमाला के केवल पहले आधे अक्षरों को पलट दिया है, तो कितने अक्षर K और R के मध्य होंगे ?

(A) 10

(B) 14

(C) 16

(D) इनमें से कोई नहीं

62. P, Q, R, S, T पिकनिक के लिए जाते हैं । P, Q का पुत्र हैं, किन्तु Q, P का पिता नहीं हैं । R, S का पुत्र है, जो कि P का भाई है । T, S की पत्नि है । इस समूह में कुल कितने पुरुष उपस्थित है ?

(A) 1 (B) 2

(C) 3 (D) 4

63.

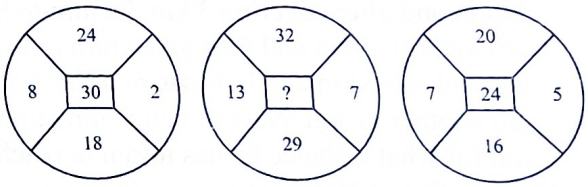

यदि नीचे दिए गए संख्याओं के प्रत्येक सेट में परिणामों को लाने के लिए समान संक्रिया अपनायी गयी हो, तब संख्याओं के द्वितीय सेट में प्रश्न सूचक चिन्ह (?) को निम्न में से कौन-सी संख्या प्रतिस्थापित करेगी ?

(A) 60 (B) 30

(C) 20 (D) 10

64. यदि 79 * 21 = 100, 77 ⊕ 52 = 25, 100 ⊗ 25 = 4 व 16 # 4 = 64 तब
1036 * 48 ⊕ 16 ⊗ 4 # 21 = ?

(A) 100 (B) 1000

(C) 1100 (D) 1084

65. कूट लेखन में 'CLARITY' को '176' लिखा जा सकता है, तो इसी भाषा में 'FROZEN' को कैसे लिखा जायेगा ?

(A) 186 (B) 160

(C) 216 (D) 168

Scanned with ACE Scanner

66. What was the day of the week on 15th August, 1947 ?
(A) Wednesday (B) Friday
(C) Saturday (D) Sunday

67. Six persons A, B, C, D, E and F are standing in a circle. B is between D and C, A is between E and C. F is to the right of D. Who is between A and F ?
(A) B (B) C
(C) D (D) E

68. Match the following.

Clock time	Water Image
a. 8 : 15	i. 10 : 15
b. 9 : 20	ii. 7 : 55
c. 10 : 35	iii. 9 : 10
d. 10 : 55	iv. 7 : 35

	a	b	c	d
(A)	iv	iii	ii	i
(B)	i	iii	iv	ii
(C)	i	iv	ii	iii
(D)	i	iii	ii	iv

69. A person starts running from a point towards North and after covering 3 km, he turn to his left and run 7 km and then again turn to his left and run 6 km and in last turn to left again run another 11 km. Now in which direction and for what distance he has to run to reach his starting point ?
(A) NE, 5 km (B) NW, 5 km
(C) SE, 6 km (D) SW, 6 km

70.

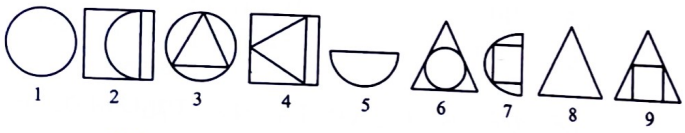

Arrange the given figures into three groups, using each figure only once.

(A) 1, 5, 8; 3, 4, 7; 2, 6, 9
(B) 1, 3, 6; 4, 5, 9; 2, 7, 8
(C) 1, 3, 6; 2, 5, 7; 4, 8, 9
(D) 6, 7, 8; 1, 3, 5; 2, 4, 9

66. 15 अगस्त 1947 को कौन-सा दिन था ?
(A) बुधवार (B) शुक्रवार
(C) शनिवार (D) रविवार

67. छः लोग A, B, C, D, E और F एक वृत्त में खड़े हैं। D और C के बीच में B है, E और C के बीच में A है। D के दायीं तरफ F है। A और F के बीच में कौन होगा ?
(A) B (B) C
(C) D (D) E

68. निम्नलिखित को सुमेलित कीजिए।

घड़ी का समय	जल प्रतिबिम्ब
a. 8 : 15	i. 10 : 15
b. 9 : 20	ii. 7 : 55
c. 10 : 35	iii. 9 : 10
d. 10 : 55	iv. 7 : 35

	a	b	c	d
(A)	iv	iii	ii	i
(B)	i	iii	iv	ii
(C)	i	iv	ii	iii
(D)	i	iii	ii	iv

69. एक व्यक्ति एक बिन्दु से उत्तर दिशा की ओर दौड़ना शुरु करता है और 3 km दौड़ने के बाद, वह अपनी बाई ओर मुड़कर 7 km, पुनः अपनी बाई ओर मुड़कर 6 km और अंत में पुनः अपनी बाई ओर मुड़कर 11 km दौड़ता है। अब उसे अपनी प्रारम्भिक बिन्दु तक पहुंचने के लिए किस दिशा की ओर व कितनी दूरी तक दौड़ना होगा ?
(A) उत्तर पूर्व, 5 km (B) उत्तर पश्चिम, 5 km
(C) दक्षिण पूर्व, 6 km (D) दक्षिण पश्चिम, 6 km

70.

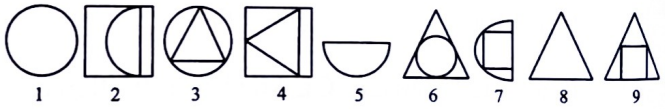

दी गई आकृतियों में से प्रत्येक को केवल एक बार उपयोग करते हुए तीन समूह में व्यवस्थित करें।

(A) 1, 5, 8; 3, 4, 7; 2, 6, 9
(B) 1, 3, 6; 4, 5, 9; 2, 7, 8
(C) 1, 3, 6; 2, 5, 7; 4, 8, 9
(D) 6, 7, 8; 1, 3, 5; 2, 4, 9

Scanned with ACE Scanner

सामान्य ज्ञान एवं सामान्य अध्ययन

71. The default view layout in MS-Word is
(A) Print Layout (B) Full Screen Reading
(C) Web Layout (D) Outline

72. Which of the following are primary rocks ?
(A) Metamorphic Rocks
(B) Sedimentary Rocks
(C) Igneous Rocks
(D) Clay Rocks

73. Who said that "Indian National Congress was established as a "Safety Valve" for the British rule in India" ?
(A) Bankim Chandra Chatterjee
(B) Keshav Baliram Hedgewar
(C) Lala Lajpat Rai
(D) Aurobindo Ghosh

74. Consider the following statement and then choose the right answer using the code given below :
Statement-1 : British Government passed Varnacular Press Act in the year 1878.
Statement-2 : The objective of this Act was to provide more freedom to Indian newspaper.
Code :
(A) Only Statement-1 is correct
(B) Only Statement-2 is correct
(C) Both Statement-1 and Statement-2 are wrong
(D) Both Statement-1 and Statement-2 are right

71. एम एस-वर्ड में लेआउट का डिफॉल्ट दृश्य है
(A) प्रिंट लेआउट (B) फुल स्क्रीन रीडिंग
(C) वेब लेआउट (D) आउटलाइन

72. निम्न में से कौन-सी प्राथमिक चट्टानें हैं ?
(A) रूपान्तरित चट्टानें
(B) अवसादी चट्टानें
(C) आग्नेय चट्टानें
(D) क्ले चट्टानें

73. किसने कहा कि "भारतीय राष्ट्रीय कांग्रेस की स्थापना भारत में ब्रिटिश शासन के लिये " सेफ्टी वाल्व " के रूप में कार्य करने के लिये की गयी थी "?
(A) बंकिम चन्द्र चटर्जी
(B) केशव बलिराम हेडगेवार
(C) लाला लाजपत राय
(D) अरबिन्द घोष

74. निम्नलिखित कथनों पर विचार कीजिए और तत्पश्चात नीचे दिए कूट में से सही उत्तर का चयन कीजिए :
कथन-1 : ब्रिटिश सरकार ने 1878 में वर्नाक्यूलर प्रेस अधिनियम पारित किया ।
कथन-2 : इस अधिनियम का उद्देश्य भारतीय समाचार पत्रों को अधिक स्वतन्त्रता देना था ।
कूट :
(A) केवल कथन-1 सही है
(B) केवल कथन-2 सही है
(C) कथन-1 व कथन-2 दोनों गलत है
(D) कथन-1 व कथन-2 दोनों सही है

Scanned with ACE Scanner

75. Match List – I with List – II and select the correct answer by using code given below the lists.

List – I	List – II
a. First Schedule	1. Name and extent of States and UT's
b. Eighth Schedule	2. Specifies powers and responsibilities of Panchayats
c. Tenth Schedule	3. Language of India
d. Eleventh Schedule	4. Provisions relating to disqualification of MP's and MLA's

Code :

	a	b	c	d
(A)	1	2	3	4
(B)	4	3	2	1
(C)	1	3	4	2
(D)	2	3	4	1

75. सूची– I को सूची– II से सुमेलित कीजिए और सूचियों के नीचे दिए गए कूट का प्रयोग कर सही उत्तर चुनिए ।

सूची – I	सूची – II
a. प्रथम अनुसूची	1. राज्य एवं संघशासित प्रदेश के नाम और उनका विस्तार
b. आठवीं अनुसूची	2. पंचायत की शक्तियों और जिम्मेदारियों का वर्णन
c. दसवी अनुसूची	3. भारत के भाषाओं से संबंधित
d. ग्यारवी अनुसूची	4. सांसदों एवं विधायकों के अयोग्यता से संबंधित प्रावधान

कूट :

	a	b	c	d
(A)	1	2	3	4
(B)	4	3	2	1
(C).	1	3	4	2
(D)	2	3	4	1

Scanned with ACE Scanner

78. Which one of the following does not constitute the electoral college for the election of the President ?

(A) Elected members of Legislative Assemblies of Delhi and Puducherry

(B) Elected members of the Rajya Sabha

(C) Elected members of the State Legislative Councils

(D) Elected members of the Legislative Assemblies of the States

78. निम्न में से कौन राष्ट्रपति के निर्वाचन के लिये बनने वाले निर्वाचक मण्डल का भाग नहीं है ?

(A) दिल्ली व पुदुचेरी की विधान सभाओं के निर्वाचित सदस्य

(B) राज्य सभा के निर्वाचित सदस्य

(C) राज्य विधान परिषद के निर्वाचित सदस्य

(D) राज्यों की विधान सभाओं के निर्वाचित सदस्य

79. Which company has developed the AI tool 'ChatGPT' ?

(A) Apple Inc.

(B) Google

(C) Open AI

(D) Accenture

79. ए-आई टूल 'चैटजीपीटी' को किस कंपनी द्वारा विकसित किया गया है ?

(A) एप्पल आइएनसी

(B) गूगल

(C) ओपन ए आई

(D) एक्सेंचर

80. 'Western Ghats' are called

(A) Shivalik Range

(B) Sahyadris

(C) Vindhyachal

(D) Mahadev Hills

80. 'पश्चिमी घाट' कहे जाते हैं

(A) शिवालिक श्रेणी

(B) सह्याद्रि

(C) विंध्याचल

(D) महादेव पहाड़ियाँ

Scanned with ACE Scanner

Which of the following statements is/are correct ?

Statement – I : MUDRA Bank was launched under the Pradhan Mantri MUDRA Yojana in 2020.

Statement – II : 'MUDRA' loans are provided under Shishu, Kishore and Tarun Schemes.

(A) Only Statement – I

(B) Only Statement – II

(C) Both Statements I and II

(D) Neither Statement – I nor Statement – II

Consider the following statements.

I. Spyware is a program, which is installed on your computer and sends information about you, without your knowledge.

II. Phishing is an e-mail scam that appears as an official communication from a legitimate website.

III. Spams are bulk e-mails that comes from unknown sources.

IV. Ransomware is a non malicious software.

Which option is correct ?

(A) I, II (B) II, IV

(C) I, II, III (D) I, II, III, IV

83. Which of the following is not an appropriate constituent of the human capital formation ?

(A) Expenditure on education

(B) Expenditure on infrastructure

(C) Skill training

(D) Expenditure on health

81. निम्न कथनों में से कौन-सा कथन सही है/हैं ?

कथन – I : मुद्रा बैंक की स्थापना प्रधानमंत्री मुद्रा योजना के अधीन 2020 में की गई थी ।

कथन – II : 'मुद्रा' ऋण शिशु, किशोर और तरुण स्कीम के अन्तर्गत प्रदान किये जाते हैं ।

(A) केवल कथन – I

(B) केवल कथन – II

(C) दोनों कथन I और II

(D) न कथन – I और न कथन – II

82. निम्नलिखित कथनों पर विचार करें ।

I. स्पाइवेयर एक प्रोग्राम है, जो आपके कंप्यूटर पर इंस्टाल होता है और आपकी जानकारी के बिना आपके बारे में जानकारी भेजता है ।

II. फिशिंग एक ईमेल घोटाला है जिसे एक वैध वेबसाइट से अधिकारिक संचार के रूप में पहचाना जाता है ।

III. स्पैम बल्क ईमेल है जो अज्ञात स्रोतों से आते हैं ।

IV. रैनसमवेयर एक गैरद्वेषपूर्ण साफ्टवेयर है ।

कौन-सा विकल्प सही है ?

(A) I, II (B) II, IV

(C) I, II, III (D) I, II, III, IV

83. निम्नलिखित में से कौन-सा एक मानव पूँजी निर्माण का उपयुक्त घटक नहीं है ?

(A) शिक्षा पर व्यय

(B) आधारभूत ढाँचे पर व्यय

(C) कौशल प्रशिक्षण

(D) स्वास्थ्य पर व्यय

Scanned with ACE Scanner

84. Match List – I with List – II and choose correct answer from the code given below :

List – I (Official)	List – II (Responsibility)
a. Sannidhata	1. Head of Weights and Measures Department
b. Sitadhyaksha	2. Head of Excise Department
c. Suradhyaksha	3. Treasurer
d. Pautwadhyaksha	4. Head of Royal Land

Code :

(A) a-1, b-2, c-3, d-4

(B) a-1, b-3, c-2, d-4

(C) a-3, b-2, c-4, d-1

(D) a-3, b-4, c-2, d-1

85. Which one of the following is correctly matched ?

1. Bank Rate – Monetary Policy
2. Tax – Fiscal Policy
3. Repo Rate – Population Policy
4. Budget Deficit – Monetary Policy

Code :

(A) 1, 2

(B) 1, 4

(C) 2, 3

(D) 3,4

84. सूची – I को सूची – II से सुमेलित कीजिए और नीचे दिए कूट में से सही उत्तर का चयन कीजिए :

सूची – I (पदाधिकारी)	सूची – II (दायित्व)
a. सन्निधाता	1. बार–माप विभाग का अध्यक्ष
b. सीताध्यक्ष	2. आबकारी विभाग का अध्यक्ष
c. सुराध्यक्ष	3. कोषाध्यक्ष
d. पौतवाध्यक्ष	4. राजकीय भूमि का अध्यक्ष

कूट :

(A) a-1, b-2, c-3, d-4

(B) a-1, b-3, c-2, d-4

(C) a-3, b-2, c-4, d-1

(D) a-3, b-4, c-2, d-1

85. निम्नलिखित में कौन सही सुमेलित है ?

1. बैंक दर – मौद्रिक नीति
2. कर – राजकोषीय नीति
3. रैपो दर – जनसंख्या नीति
4. बजट घाटा – मौद्रिक नीति

कूट :

(A) 1, 2

(B) 1, 4

(C) 2, 3

(D) 3,4

Scanned with ACE Scanner

86. Which of the following statements is/are wrong ?

Statement-I : The function of NITI Aayog is to promote the cooperative and competitive federalism.

Statement-II :The function of NITI Aayog is to promote centralised planning.

(A) Only Statement-I is wrong

(B) Only Statement-II is wrong

(C) Both Statements are correct

(D) Both Statements are wrong

87. A small text file used for storing internet user's website preferences while visiting the same webpage again and again

(A) Candy (B) Cookie

(C) Pie (D) Donut

88. Match the List – I with List – II and choose the code to give correct answer :

List – I	List – II
a. WTO	1. Bank rate
b. RBI	2. Free Trade
c. MSP	3. Sustainable development
d. Poverty	4. Agricultural Marketing

Code :

	a	b	c	d
(A)	1	2	3	4
(B)	3	4	2	1
(C)	2	1	4	3
(D)	2	4	3	1

86. निम्नलिखित में से कौन–सा कथन गलत है ?

कथन-I : नीति आयोग का कार्य सहकारी एवं प्रतियोगितापूर्ण संघवाद को बढावा देना है।

कथन-II : नीति आयोग का कार्य कैन्द्रीकृत योजना को बढावा देना है ।

(A) केवल कथन-I गलत है

(B) केवल कथन-II गलत है

(C) दोनों कथन सही है

(D) दोनों कथन गलत है

87. एक ही वेब पेज पर बार–बार आने के लिए इंटरनेट उपयोगकर्ताओं की वेबसाइट प्राथमिकताओं को संग्रहीत करने के लिए उपयोग की जाने वाली एक छोटी टेक्स्ट फाइल

(A) कैंडी (B) कुकी

(C) पाई (D) डोनट

88. सूची – I को सूची – II से सुमेलित कीजिए एवं नीचे दिये गये कोड से सही उत्तर दीजिए :

सूची – I	सूची – II
a. डब्ल्यू.टी.ओ.	1. बैंक दर
b. आर.बी.आई.	2. मुक्त व्यापार
c. एम.एस.पी.	3. सतत् विकास
d. गरीबी	4. कृषि विपणन

कूट :

	a	b	c	d
(A)	1	2	3	4
(B)	3	4	2	1
(C)	2	1	4	3
(D)	2	4	3	1

Scanned with ACE Scanner

89. Flat Valleys called Duns are located :

(A) Between Trans Himalaya and Higher Himalaya

(B) Between Higher Himalaya and Lesser Himalaya

(C) Between Lesser Himalaya and Shiwalik

(D) Between Shiwalik and Tons river

90. Which of the following industry is not included in the 'core list' of new index of industrial production series 2011-12 ?

(A) Coal (B) Fertilizer

(C) Chemical (D) Electricity

91. Choose correctly matched pair out of the following :

(A) Simlipal – Assam

(B) Sunderban – Odisha

(C) Panna – Chhattisgarh

(D) Manas – Assam

92. Match List – I with List – II and select the correct answer by using code given below the lists.

List – I	List – II
a. Article 16	1. Right to Education
b. Article 17	2. Abolition of Titles
c. Article 18	3. Abolition of untouchability
d. Article 21 A	4. Equality of opportunity in matters of public employment

Code :

	a	b	c	d
(A)	2	3	1	4
(B)	4	3	2	1
(C)	1	2	3	4
(D)	3	2	1	4

89. समतल घाटियां जिन्हे दून भी कहते हैं स्थित है :

(A) ट्रांस हिमालय एवं उच्च हिमालय के मध्य

(B) उच्च हिमालय एवं लघु हिमालय के मध्य

(C) लघु हिमालय एवं शिवालिक के मध्य

(D) शिवालिक एवं टौन्स नदी के मध्य

90. नयी औद्योगिक उत्पादन सूचकांक 2011-12 की शृंखला में किस उद्योग को 'कोर सूची' में शामिल नहीं किया गया है ?

(A) कोयला (B) उर्वरक

(C) रसायन (D) बिजली

91. निम्न में से सुमेलित युग्म का चयन कीजिये :

(A) सिमलीपाल – असम

(B) सुन्दरबन – उडीसा

(C) पन्ना – छत्तीसगढ़

(D) मानस – असम

92. सूची – I को सूची – II से सुमेलित कीजिए और सूचियों के नीचे दिए गए कूट का प्रयोग कर सही उत्तर चुनिए ।

सूची – I	सूची – II
a. अनुच्छेद 16	1. शिक्षा का अधिकार
b. अनुच्छेद 17	2. उपाधियों का अंत
c. अनुच्छेद 18	3. अस्पृश्यता का अंत
d. अनुच्छेद 21 A	4. लोक नियोजन के विषय में अवसर की समता

कूट :

	a	b	c	d
(A)	2	3	1	4
(B)	4	3	2	1
(C)	1	2	3	4
(D)	3	2	1	4

Scanned with ACE Scanner

93. Who among the following became Deputy Prime Ministers of India ?

1. Morarji Desai
2. Jagjivan Ram
3. Y. B. Chavan
4. Chandra Shekhar
5. Charan Singh

Select the correct answer by using the code given below :

(A) 1, 2, 4 and 5
(B) 1, 3, 4 and 5
(C) 1, 2, 3 and 4
(D) 1, 2, 3 and 5

94. An operating system enables a person to communicate with a computer through the use of symbols, icons, pointing devices, etc. In which of the following will it be classified ?

(A) Line command interface
(B) Graphical user interface
(C) Tap-user interface
(D) Black-user interface

95. The Electoral College for the election of the Vice-President consists of

(A) Only elected members of the Parliament
(B) Only elected members of the State Legislative Assemblies
(C) Both elected and nominated members of the Parliament
(D) Both elected and nominated members of the State Legislative Assemblies

93. निम्नलिखित में से कौन-कौन भारत के उप प्रधानमंत्री बने ?

1. मोरारजी देसाई
2. जगजीवन राम
3. वाई. बी. चव्हाण
4. चन्द्र शेखर
5. चरण सिंह

नीचे दिए गए कूट की सहायता से सही उत्तर का चयन कीजिए :

(A) 1, 2, 4 और 5
(B) 1, 3, 4 और 5
(C) 1, 2, 3 और 4
(D) 1, 2, 3 और 5

94. एक आपरेटिंग सिस्टम किसी व्यक्ति को प्रतीकों, आइकन, पाइँटिंग डिवाइस आदि के उपयोग के माध्यम से कंप्यूटर के साथ संचार करने में सक्षम बनाता है । इसे निम्नलिखित में से किसमें वर्गीकृत किया जाएगा ?

(A) लाइन कमांड इंटरफेस
(B) ग्राफिकल यूज़र इंटरफेस
(C) टैप-यूज़र इंटरफेस
(D) ब्लैक-यूज़र इंटरफेस

95. उपराष्ट्रपति के चुनाव हेतु निर्वाचक मण्डल में सम्मिलित है

(A) संसद के केवल निर्वाचित सदस्य
(B) राज्य विधान सभाओं के केवल निर्वाचित सदस्य
(C) संसद के निर्वाचित तथा मनोनीत दोनों प्रकार के सदस्य
(D) राज्य विधान सभाओं के निर्वाचित तथा मनोनीत दोनों प्रकार के सदस्य

Scanned with ACE Scanner

96. In India, 'disguised unemployment' is found in which sector ?

(A) Industrial sector (B) Agricultural sector

(C) Trade sector (D) Insurance sector

97. Which of the following pair is not correct ?

(A) Kharif – Major crops are rice, maize, jowar, bajra and cotton

(B) Rabi – Major crops are wheat, barley, jowar, gram and oil seeds

(C) Zaid – Major crops are rice, maize, groundnut, vegetables and fruits

(D) Mixed Cropping – Animal husbandry without agriculture production

98. Match List – I with List – II and choose the correct answer with help of code given below :

List – I (Ancient Sites)	**List – II (Archaeological Excavations)**
a. *Lothal*	I. Ploughed field
b. *Kalibanga*	II. Dockyard
c. Dholavira	III. Terracotta replica of plough
d. Banavali	IV. Inscription showing 10 huge symbols of Harappan script

Code :

(A) a-I b-II c-III d-IV

(B) a-II b-I c-IV d-III

(C) a-I b-II c-IV d-III

(D) a-II b-I c-III d-IV

96. भारत में 'छिपी बेरोजगारी' किस क्षेत्र में पाई जाती है ?

(A) उद्योग क्षेत्र (B) कृषि क्षेत्र

(C) व्यापार क्षेत्र (D) बीमा क्षेत्र

97. निम्न में से कौन-सा युग्म सही नहीं है ?

(A) खरीफ – प्रमुख फसलें चावल, मक्का, ज्वार, बाजरा एवं कपास

(B) रबी – प्रमुख फसलें गेहूँ, जौ, ज्वार, चना एवं तिलहन

(C) जायद – प्रमुख फसलें चावल, मक्का, मूंगफली, सब्जियां एवं फल

(D) मिश्रित खेती – कृषि उत्पादन के बिना पशुपालन

98. सूची – I को सूची – II से सुमेलित कीजिए और नीचे दिए गए कूटों का उपयोग कर सही उत्तर का चयन कीजिए :

सूची – I (प्राचीन स्थल)	**सूची – II (पुरातात्विक खोज)**
a. लोथल	I. जुता हुआ खेत
b. कालीबंगा	II. पोतगाह
c. धौलावीरा	III. हल की टेराकोटा प्रतिकृति
d. बनवाली	IV. हडप्पाकालीन लिपि के 10 विशाल आकार के संकेत समाविष्ट करने वाला शिलालेख

कूट :

(A) a-I b-II c-III d-IV

(B) a-II b-I c-IV d-III

(C) a-I b-II c-IV d-III

(D) a-II b-I c-III d-IV

Scanned with ACE Scanner

99. Given below are two statements, one labelled as Assertion (A) and the other labelled as Reason (R). Answer by using the code given below.

Assertion (A) : Demographic dividend is a rise in the rate of economic growth due to a rising share of working age people in a population.

Reason (R) : A falling birth rate leads to a shift in the age-structure of the population.

(A) Both (A) and (R) are true and (R) is the correct explanation of (A)

(B) Both (A) and (R) are true, but (R) is not a correct explanation of (A)

(C) (A) is true, but (R) is false

(D) (A) is false, but (R) is true

100. Which European country joined North Atlantic Treaty Organization (NATO) on 4th April, 2023 ?

(A) Norway

(B) Denmark

(C) Finland

(D) Ukraine

99. नीचे दो वक्तव्य दिए गए हैं । एक को कथन (A) तथा दूसरे को कारण (R) कहा गया है । कूट की सहायता से उत्तर दीजिए ।

कथन (A) : जनसंख्या ढाँचे में बढ़ती हुयी कार्यशील जनसंख्या के परिणामस्वरूप बढ़ते आर्थिक वृद्धि दर को जनांकिकीय लाभ कहा जाता है ।

कारण (R) : घटता हुआ जन्म दर जनसंख्या ढाँचे को परिवर्तित करता है ।

(A) (A) और (R) दोनों सही हैं और (R), (A) का सही स्पष्टीकरण है

(B) (A) और (R) दोनों सही हैं, परन्तु (R), (A) का सही स्पष्टीकरण नहीं है

(C) (A) सही है, परन्तु (R) गलत है

(D) (A) गलत है, परन्तु (R) सही है

100. 4 अप्रैल, 2023 को कौन-सा यूरोपीय देश उत्तरी अटलांटिक संधि संगठन (नाटो) का सदस्य बना ?

(A) नॉर्वे

(B) डेनमार्क

(C) फिनलैंड

(D) यूक्रेन

Scanned with ACE Scanner